Занимательна математика.

Столько же. Знаки ≠ и =

(Старший возраст)

1.

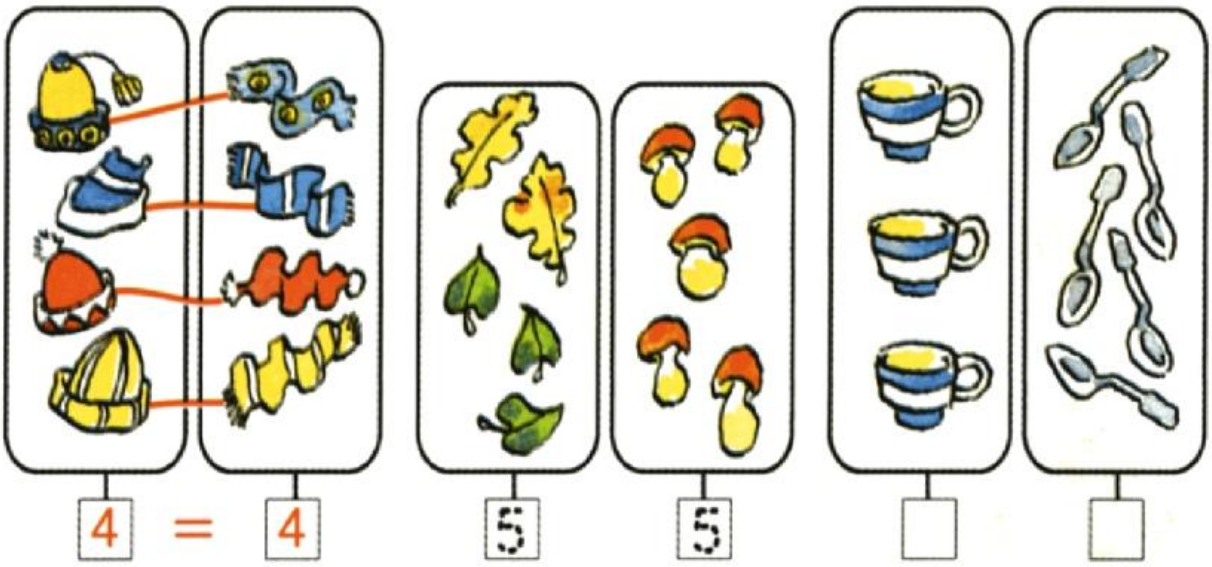

Составь пары и сравни количество предметов в мешках с помощью знаков = и ≠.

2.

Нарисуй справа предметов больше, чем слева.

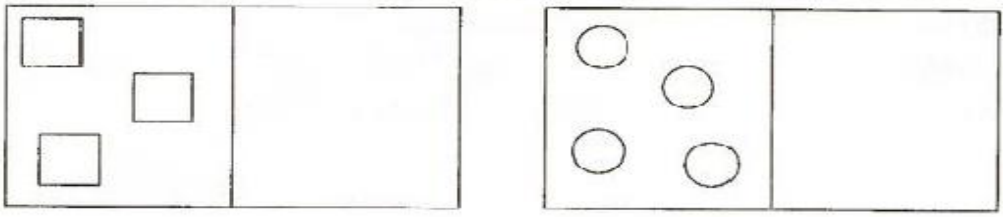

Нарисуй справа предметов меньше, чем слева.

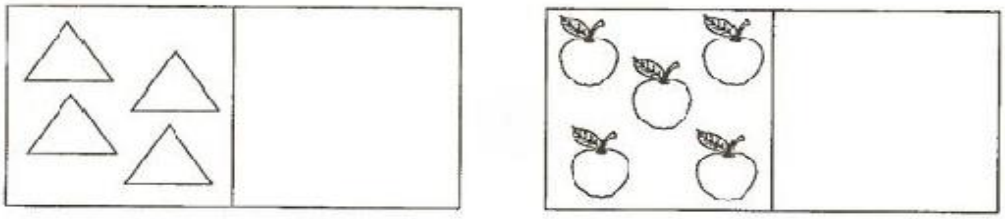

Нарисуй справа столько же предметов, сколько слева.

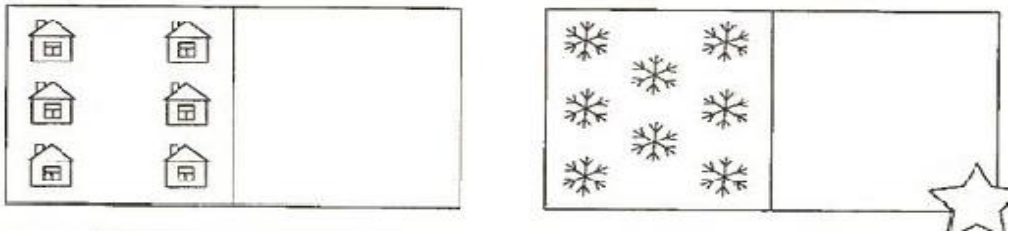

3.

Увеличь цифры на 1.

1	2	3	4	5	6	7	8	9	10

Уменьши цифры на 1.

1	2	3	4	5	6	7	8	9	10

4.

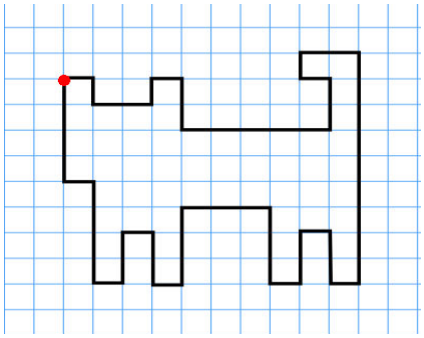

Графический диктант

Отступить 1 клетку вправо.
1 право; 1 низ; 2 право; 1 верх; 1 право;
2 низ; 5 право; 2 верх; 1 лево; 1 верх;
2 право; 9 низ; 1 лево; 2 верх; 1 лево;
2 низ; 1 лево; 3 верх; 3 лево; 3 низ;
1 лево; 2 верх; 1 лево; 2 низ; 1 лево;
4 верх; 1 лево; 4 верх.

Не забудьте в конце занятия похвалить ребенка!

Молодцы!!!

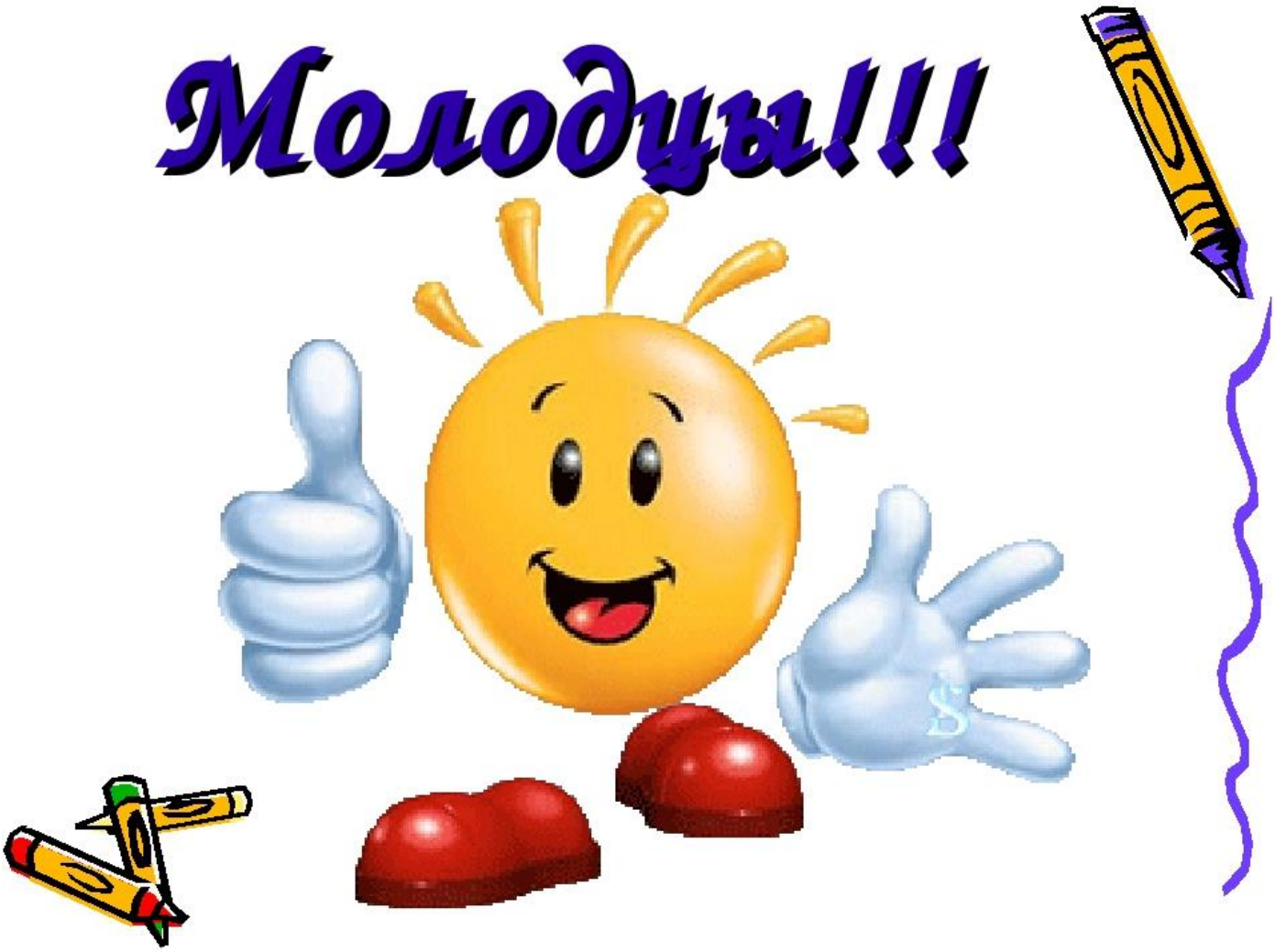